三角柱＝三角錐÷３を体感する教材

底面積と高さがそれぞれ等しい３種類の三角錐の展開図です。

３つの三角錐を組み立てると、三角柱になります。

厚紙などに写して立体を作って下さい。

１つ目の三角錐

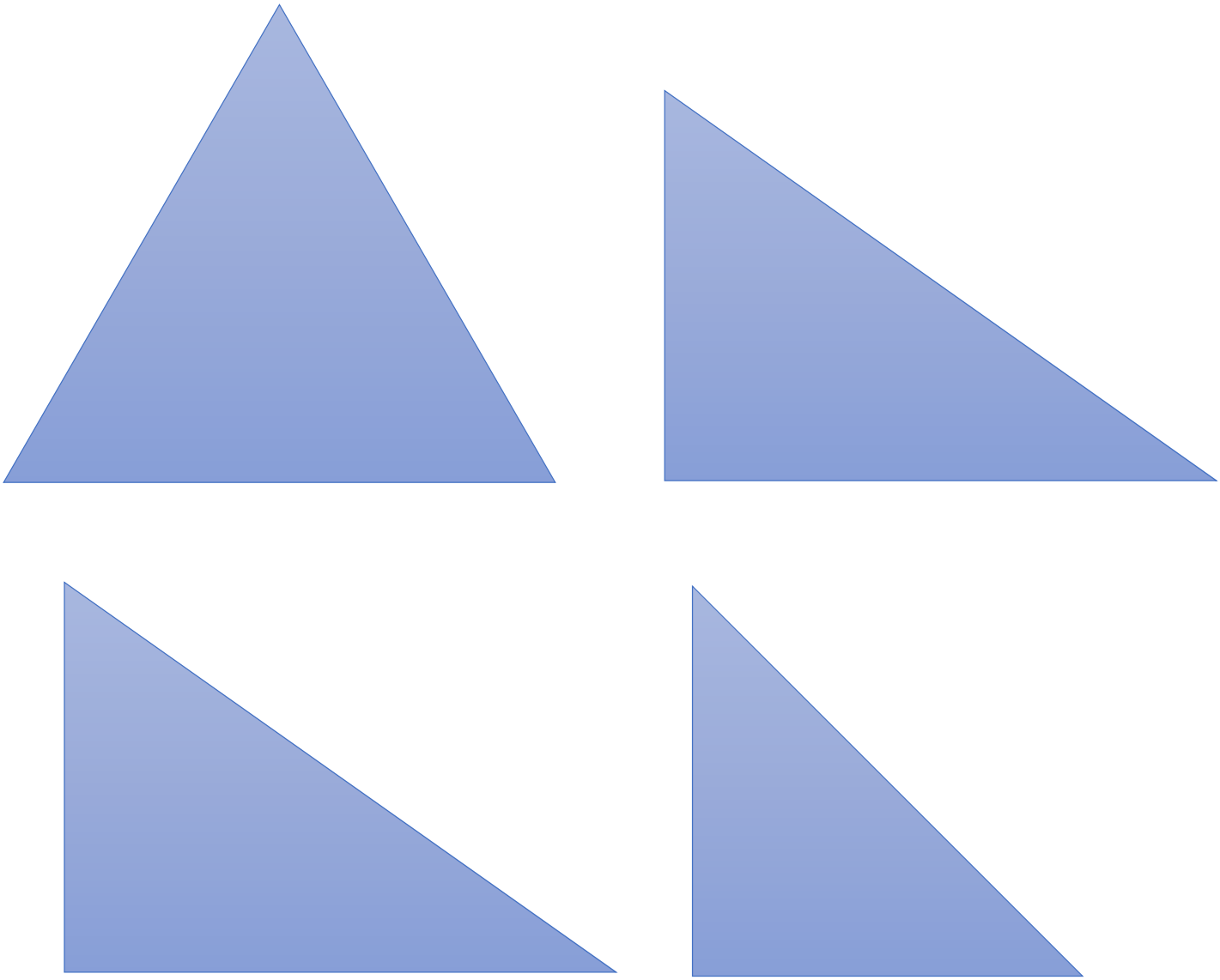

算遊館
http://sanyukan.jp

２つ目の三角錐

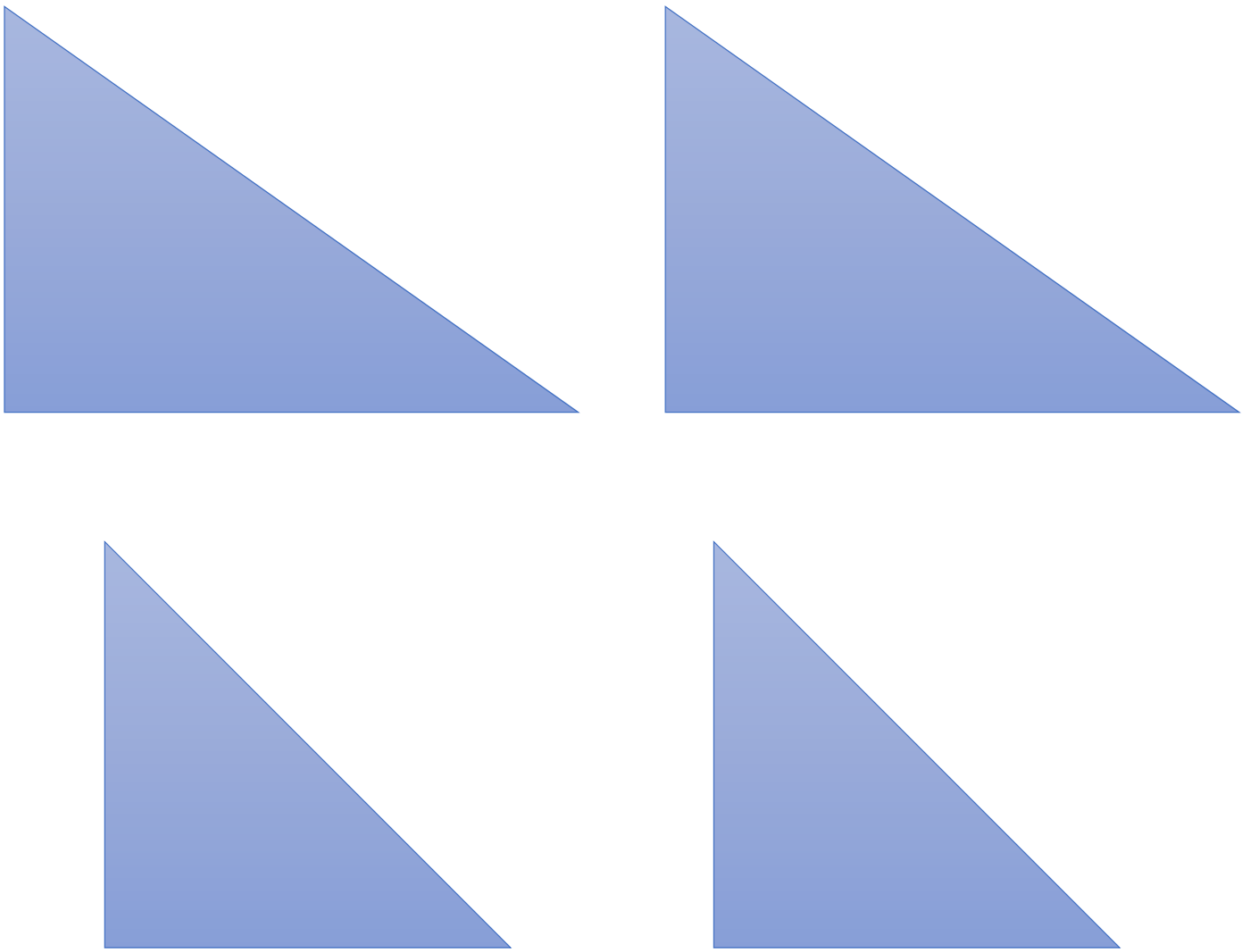

３つ目の三角錐

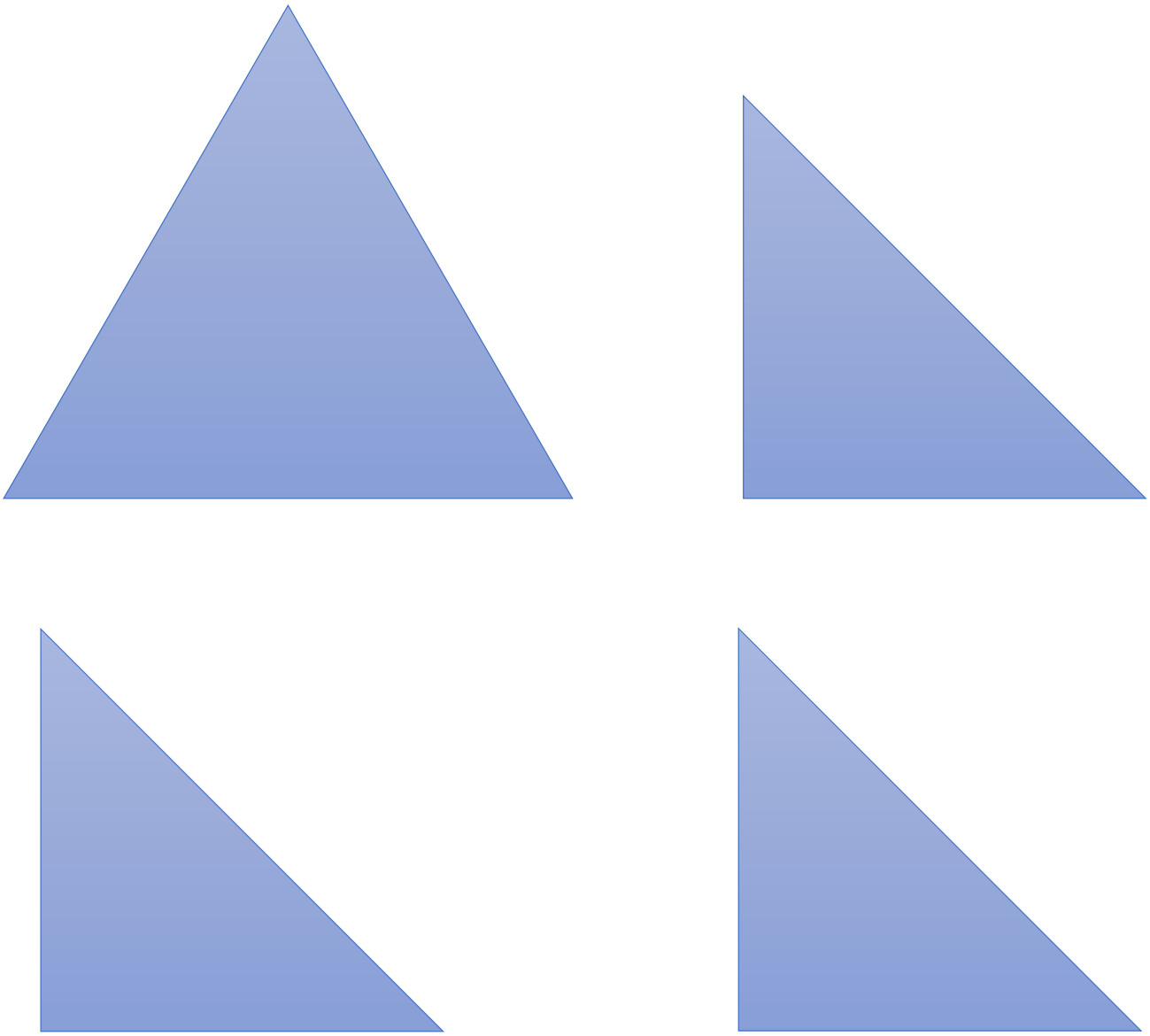